LONGUEUR	Séquence 2	Séance 1
CP	TRACE ÉCRITE AVEC CONCLUSION	

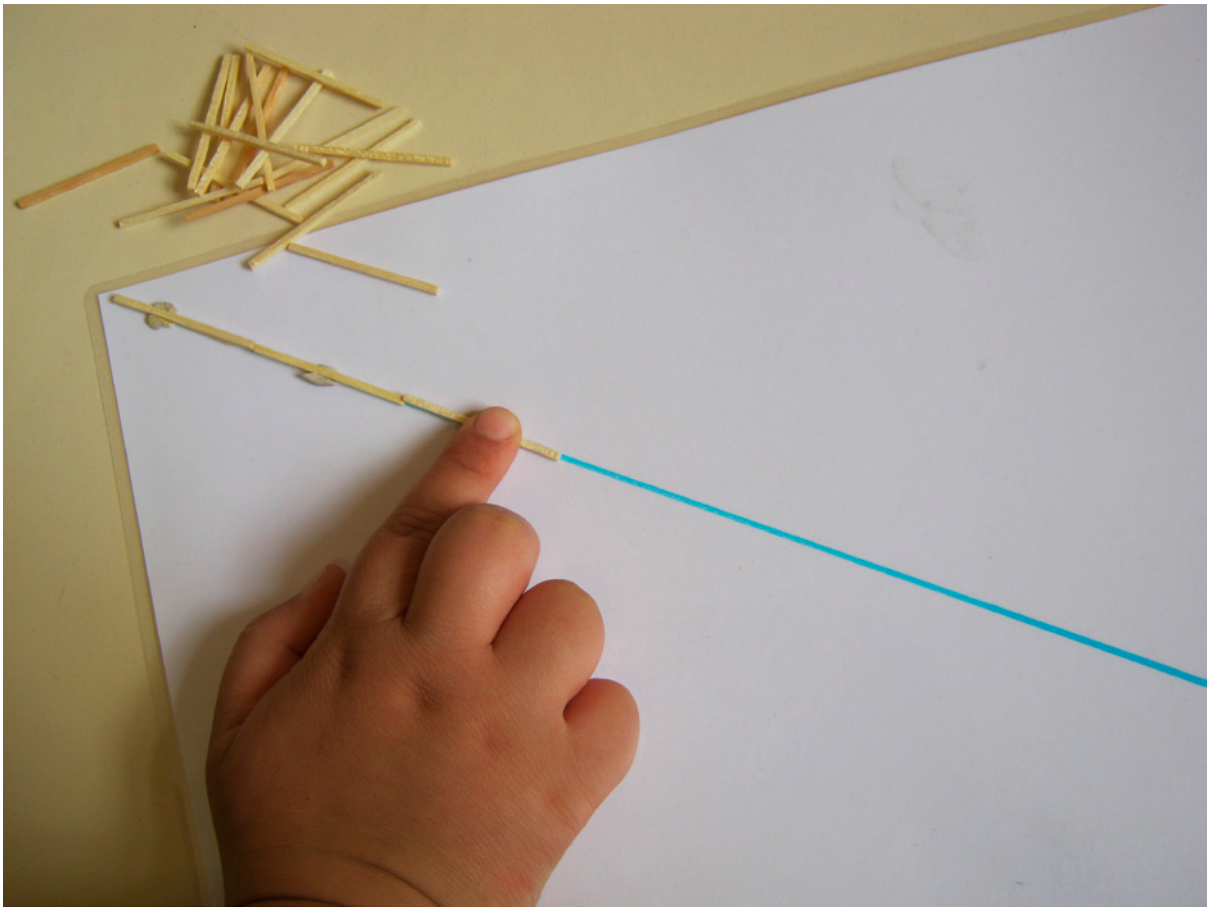

Quelle est la ligne la plus longue, la bleue ou la verte ?

La ligne bleue mesure ……. bâtons.

La ligne verte mesure ……. bâtons.

La ligne …… est plus longue que la ligne ……

Pour mesurer la longueur d'un objet, on peut compter le nombre de bâtons du début à la fin de l'objet à mesurer. Ce bâton s'appelle un **étalon** ou une **unité**.